GUÍA 2 MATEMÁTICA
4° BÁSICO ABRIL 2021

NOMBRE: _____ CURSO: _____ FECHA: _____

Objetivo: Representar cifras dibujando billetes y monedas, identificando su valor y posición numérica.
Contenido: Sistema monetario – descomposición numeral – valor posicional
Actividad: Completa la tabla según lo solicitado, guíate por el ejemplo.

	PRODUCTO	VALOR	REPRESENTACIÓN	UM	C	D	U
Ej.	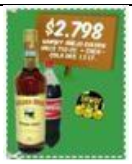	2.798 Dos mil setecientos noventa y ocho	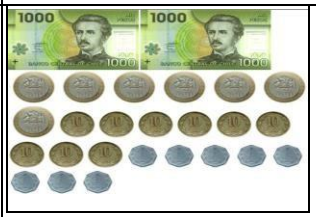	2	7	9	8
				2000+700+90+8			
1	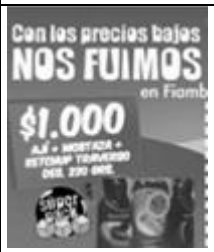	1.000		UM	C	D	U
2	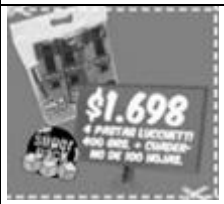	1.698		UM	C	D	U
3	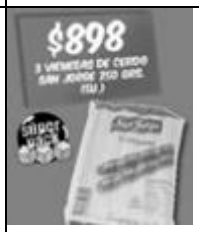	898		UM	C	D	U
4	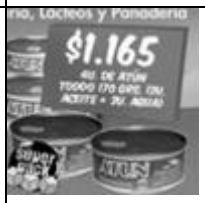	1.165		UM	C	D	U

5	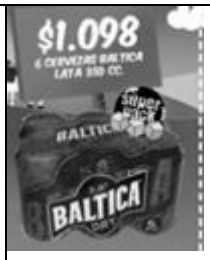	1.098		**UM**	**C**	**D**	**U**
6	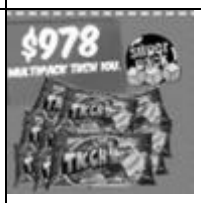	978		**UM**	**C**	**D**	**U**
7	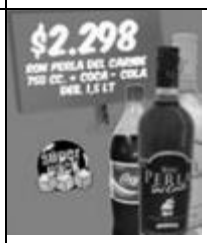	2.298		**UM**	**C**	**D**	**U**
8	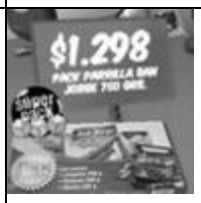	1.298		**UM**	**C**	**D**	**U**
9	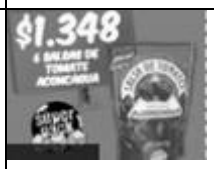	1.348		**UM**	**C**	**D**	**U**
10	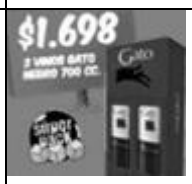	1.698		**UM**	**C**	**D**	**U**

11	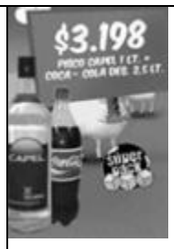	3.198		**UM**	**C**	**D**	**U**
12	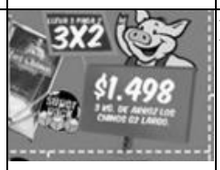	1.498		**UM**	**C**	**D**	**U**
13	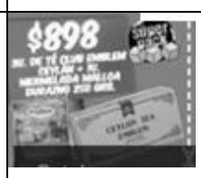	898		**UM**	**C**	**D**	**U**
14	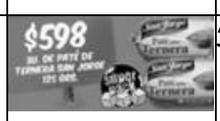	598		**UM**	**C**	**D**	**U**
15	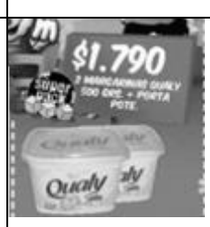	1.790		**UM**	**C**	**D**	**U**